Miejsce na identyfikację szkoły

ARKUSZ PRÓBNEJ MATURY Z OPERONEM MATEMATYKA

POZIOM ROZSZERZONY

Czas pracy: 180 minut

LISTOPAD 2011

Instrukcja dla zdającego

1. Sprawdź, czy arkusz egzaminacyjny zawiera 13 stron (zadania 1–11). Ewentualny brak zgłoś przewodniczącemu zespołu nadzorującego egzamin.
2. Rozwiązania zadań i odpowiedzi zapisz w miejscu na to przeznaczonym.
3. W rozwiązaniach zadań rachunkowych przedstaw tok rozumowania prowadzący do ostatecznego wyniku.
4. Pisz czytelnie. Używaj długopisu/pióra tylko z czarnym tuszem/atramentem.
5. Nie używaj korektora, a błędne zapisy wyraźnie przekreśl.
6. Zapisy w brudnopisie nie będą oceniane.
7. Obok numeru każdego zadania podana jest maksymalna liczba punktów możliwych do uzyskania.
8. Możesz korzystać z zestawu wzorów matematycznych, cyrkla i linijki oraz kalkulatora.

Za rozwiązanie wszystkich zadań można otrzymać łącznie **50 punktów**.

Życzymy powodzenia!

Wpisuje zdający przed rozpoczęciem pracy

PESEL ZDAJĄCEGO

KOD ZDAJĄCEGO

Arkusz opracowany przez Wydawnictwo Pedagogiczne OPERON.
Kopiowanie w całości lub we fragmentach bez zgody wydawcy zabronione. Wydawca zezwala na kopiowanie zadań przez dyrektorów szkół biorących udział w programie Próbna Matura z OPERONEM.

Zadanie 1. (*4 pkt*)

Znajdź ujemny pierwiastek równania $||2x-1|-2|=4$.

Zadanie 2. (*4 pkt*)

Prostokąt o bokach długości a, b jest podobny do prostokąta o bokach długości $a+5$, $b+5$. Wykaż, że te prostokąty są kwadratami.

Zadanie 3. (*5 pkt*)

Dla jakich x liczby $\frac{1}{2\mathrm{tg}\,x}$, $\cos x$, $\sin x$ w podanej kolejności są kolejnymi wyrazami ciągu geometrycznego?

Zadanie 4. (*4 pkt*)

Wykaż, że dla dowolnej liczby $a > 0$ zachodzi nierówność

$$\log^2(\pi a) + \log^2(\pi + a) \geqslant \frac{2}{\log_{\pi + a} 10} - \log_{\pi} \pi .$$

Zadanie 5. (*5 pkt*)

Wierzchołki trójkąta równobocznego ABC leżą na paraboli, będącej wykresem funkcji $f(x) = x^2 - 6x$. Punkt C leży w wierzchołku paraboli. Znajdź współrzędne jednego z pozostałych wierzchołków trójkąta.

Zadanie 6. (*4 pkt*)

W graniastosłupie prawidłowym czworokątnym długość krawędzi podstawy jest równa $2a$. Miara kąta między przekątną podstawy a przekątną ściany bocznej wychodzącą z tego samego wierzchołka jest równa α. Oblicz objętość graniastosłupa.

Zadanie 7. (*5 pkt*)

W konkursie *Jaka to piosenka?* uczestnik zna 12 spośród przygotowanych 20 piosenek.

Prowadzący przedstawia mu 4 piosenki. Uczestnik musi odgadnąć tytuł co najmniej jednej piosenki, aby przejść do dalszego etapu konkursu. Oblicz prawdopodobieństwo, że uczestnik przejdzie do dalszego etapu konkursu. Wynik podaj z dokładnością do 0,01.

Zadanie 8. (*4 pkt*)

Oblicz, dla jakich wartości parametru k punkt przecięcia prostych o równaniach $y = -x$, $y = x + k$ należy do koła o nierówności $(x + 1)^2 + (y + 1)^2 \leqslant 10$.

Zadanie 9. (*6 pkt*)

Wiadomo, że pierwiastkami wielomianu $W(x) = x^3 + ax^2 + bx + 6$ są liczby -1 i 2.
Rozwiąż nierówność $W(x) > 0$.

Zadanie 10. (*5 pkt*)

Wyznacz wszystkie wartości parametru m, dla których równanie $(m-1)x^2+2(m+1)x+m+4=0$ ma jedno rozwiązanie.

Zadanie 11. (*4 pkt*)

W trójkącie o polu $\frac{1}{4}ab$ dwa boki mają długości a i b. Znajdź długość trzeciego boku.

BRUDNOPIS *(nie podlega ocenie)*